BİR DÜNYA BIRAKIN

Bir vatan bırakın biz çocuklara
Islanmış olmasın göz yaşlarıyla.
Oynaya oynaya gelin çocuklar
El ele, el ele verin çocuklar.

Bir bahçe bırakın biz çocuklara
Göklerde yer açın uçurtmalara.
Oynaya oynaya gelin çocuklar
El ele, el ele verin çocuklar.

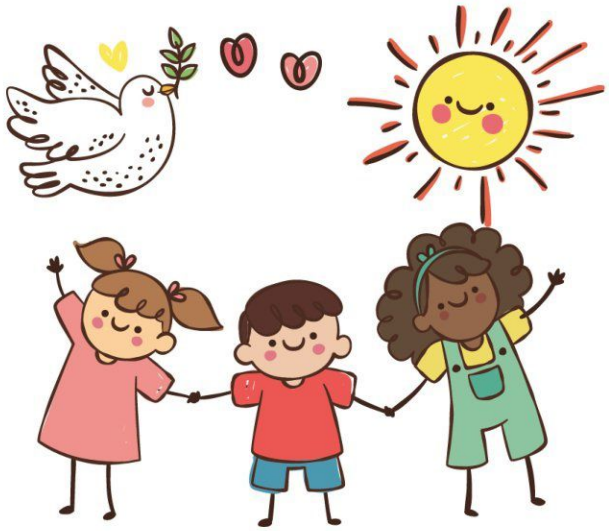

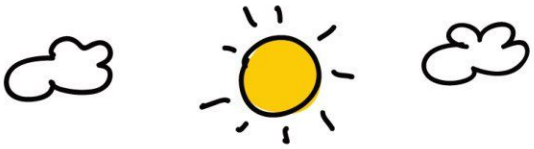

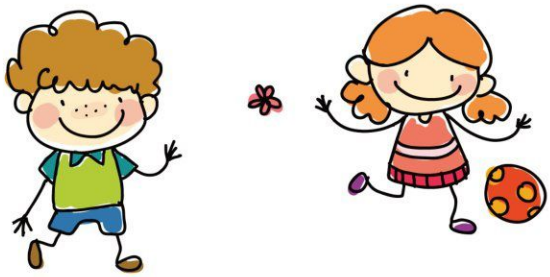

Bir barış bırakın biz çocuklara
Ulaşsın şarkımız güneşe ve aya.
Oynaya oynaya gelin çocuklar
El ele, el ele verin çocuklar.

Bir dünya bırakın biz çocuklara
Yazalım üstüne sevgili dünya
Oynaya oynaya gelin çocuklar
El ele, el ele verin çocuklar.

Adnan ÇAKMAKÇIOĞLU

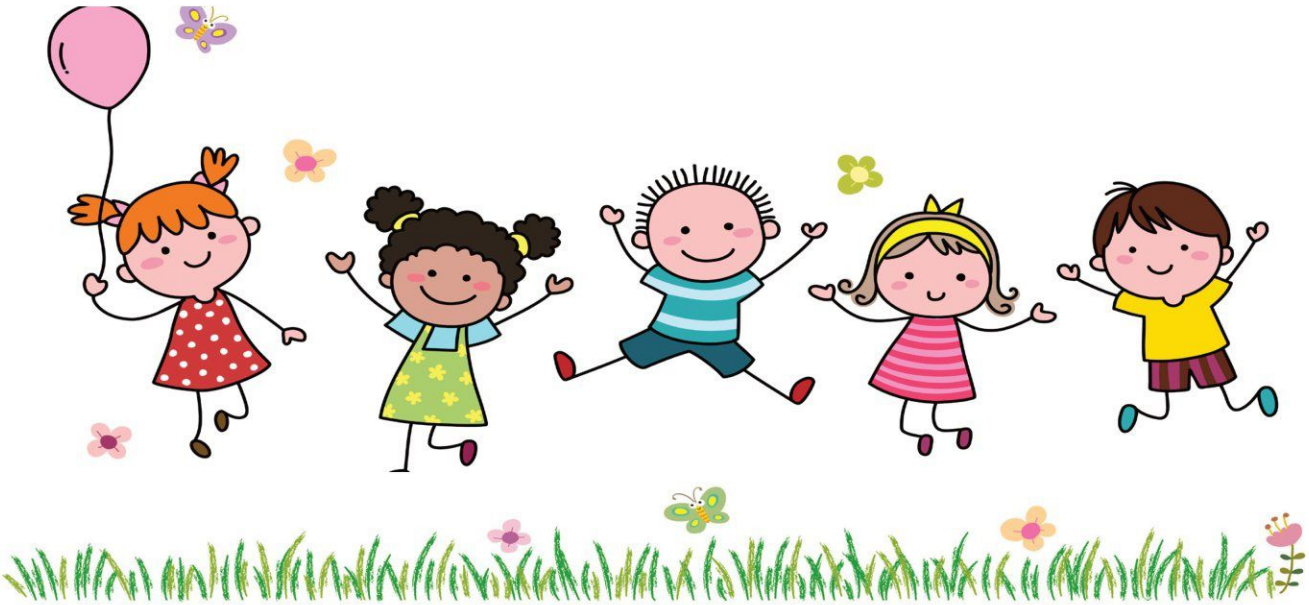

1) Şiire uygun 3 başlık yazalım.

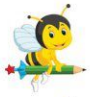
.....

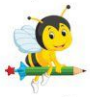
.....

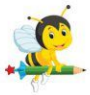
.....

2) Hangileri şiirde çocuklara bırakılması istenenlerdir? İşaretleyelim.

- ◯ Okul
- ◯ Barış
- ◯ Vatan
- ◯ Park
- ◯ Bahçe
- ◯ Orman
- ◯ Dünya
- ◯ Güneş

3) Çocuklar kendilerine nasıl bir dünya bırakılmasını istiyorlar?

4) Çocuklar kendilerine bırakılan bahçede ne yapmak istiyorlar?

5) Çocuklar şarkılarının nerelere uzanmasını istiyorlar?

Aşağıdaki cümlelerden doğru olana "D", yanlış olana "Y" yazalım.

( ) Şiirde her satıra dize (mısra) denir.

( ) Her şiirin şairi bellidir.

( ) Diğer sözcükler içinde eşi benzeri olmayan, tek olan varlıkların adına özel ad denir.

( ) Eşyalara verilen adlar özel addır.

Aşağıdaki soruları cevaplayalım, doğru seçeneği işaretleyelim.

1. Aşağıdakilerden hangisi tür adıdır?

A) Ankara
B) Tekirdağ
C) Ağaç

2. Türkiye'nin başkentinin Ankara olduğunu öğrendik.

Yukarıdaki cümlede kaç tane özel ad vardır?

A) 1
B) 2
C) 3

SEZEN'İN HEYECANI

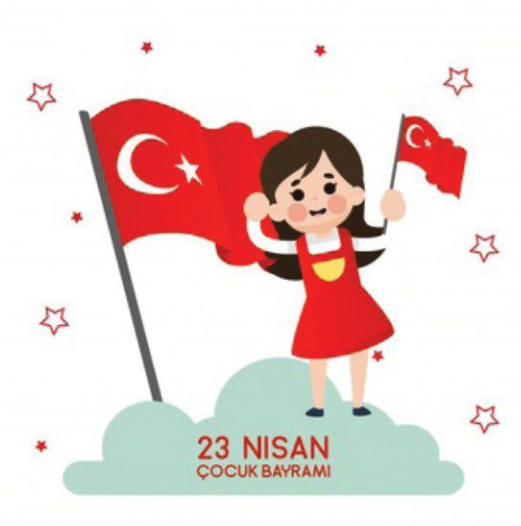

Bugün 23 Nisan Ulusal Egemenlik ve Çocuk Bayramı'ydı. Sezen çok mutluydu. Arkadaşlarıyla aylardır bugünü bekliyorlardı. Uzun zamandır bugünden bahsediyorlardı. Sabah erkenden kalktı. Hazırladığı kıyafetlerini giydi. Okuluna, arkadaşlarının yanına koştu. Şiirler okuyup şarkılar söylediler. Hazırlanan gösterileri izlediler. İzlerken çok eğlendiler. Bugün Sezen ve arkadaşları için unutamayacakları bir gün oldu.

1. Bugün hangi gündü?

2. Sezen sabah kalkınca ne yaptı?

3. Sezen okula ne zaman gitti?

4. Sezen ve arkadaşları için bugün nasıl bir gün oldu?

5. Metnin başlığı kaç harften oluşmuştur?

A. 11 B. 13 C. 15

6. Görseldeki kızın elbisesi hangi renktir?

A. kırmızı
B. yeşil
C. pembe

7. Görseldeki kızın elinde ne vardır ?

A. kalem
B. bayrak
C. kitap

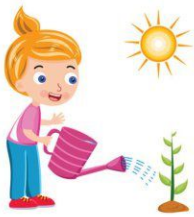

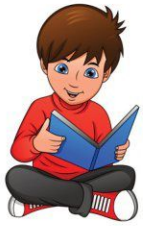

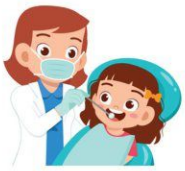

Aşağıdaki resimlerle onları ifade eden cümleleri eşleştirelim.

Diş doktoru, Eda'yı muayene ediyor.

Adem, en sevdiği kitabı okuyor.

Mert yatağını topluyor.

Babası, ödevlerinde Ali'ye yardım ediyor.

Mehtap çiçek suluyor.

Selim, dişlerini fırçalıyor.

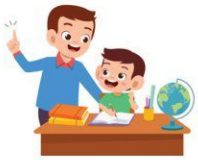

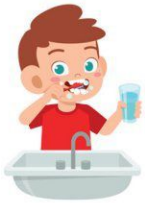

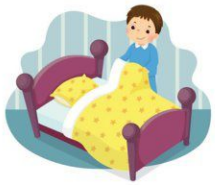

Aşağıdaki görselleri ifade eden cümleler yazalım.

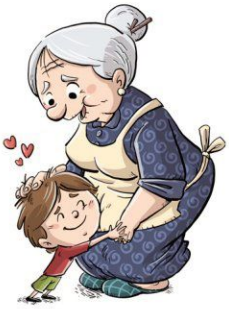

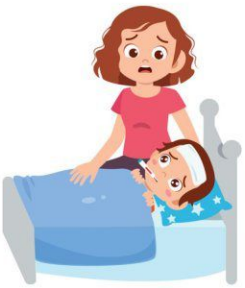

.....

.....

.....

.....

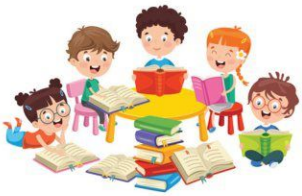

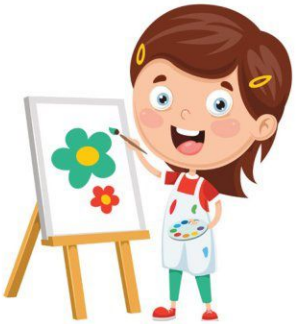

.....

.....

.....

.....

Aşağıdaki görselleri verilen varlıkları inceleyelim. Bu varlıkların özelliklerini belirten ön adları örnekteki gibi yazalım.

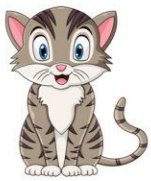

→ Sevimli kedi
→ Yavru kedi

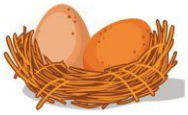

→ .....
→ .....

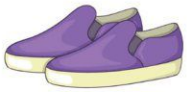

→ .....
→ .....

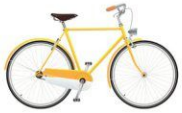

→ .....
→ .....

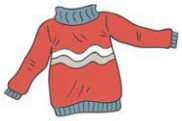

→ .....
→ .....

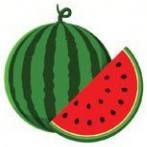

→ .....
→ .....

Aşağıdaki ön adlarla birlikte verilen kelimeleri cümle içinde kullanalım.

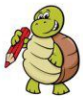

Kırmızı kalem → .....

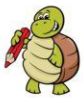

İki sandalye → .....

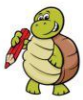

Yeşil şort → .....

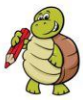

Öfkeli adam → .....

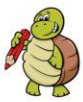

Çalışkan öğrenci → .....

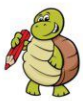

Dar sokak → .....

Bunları Bilelim

Analog Saat

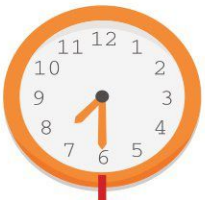

Analog saatlerde, yarım saatlerde yelkovan 6' yı gösterir.

Dijital Saat

07 : 30

Dijital saatlerde, yarım saatlerde :' dan sonraki kısım 30 olur.

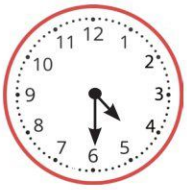

Aşağıda verilen analog saatlerin dijital görünümünü ve okunuşunu örnekteki gibi yazalım.

04:30

Dört buçuk

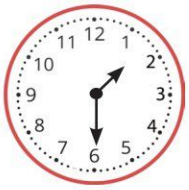

.....:.....

.....

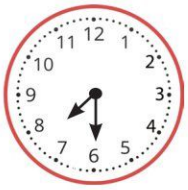

.....:.....

.....

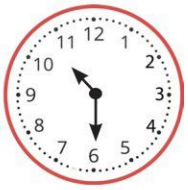

.....:.....

.....

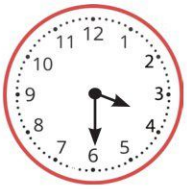

.....:.....

.....

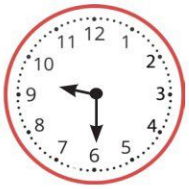

.....:.....

.....

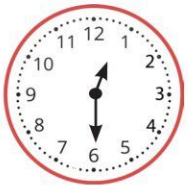

.....:.....

.....

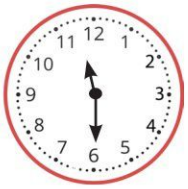

.....:.....

.....

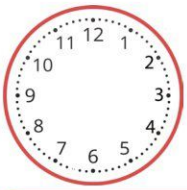

Aşağıda verilen dijital saatlerin analog görünümüne uygun akrep ve yelkovanlar çizelim.

10 : 30

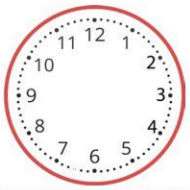

03 : 30

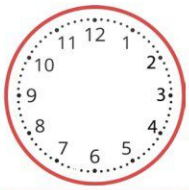

11 : 30

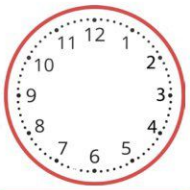

12 : 30

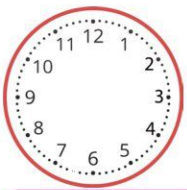

05 : 30

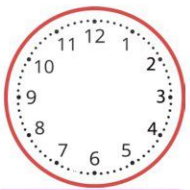

08 : 30

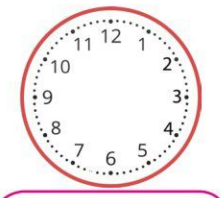

04 : 30

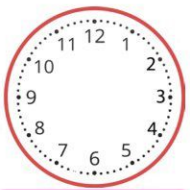

02 : 30

Bunları Bilelim

Analog Saat

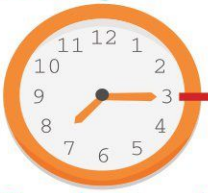

Analog saatlerde yelkovan 3'ü gösterdiğinde saat, akrebin gösterdiği sayıyı çeyrek geçer.

Dijital Saat

07 : 15

Dijital saatlerde :'dan sonraki kısım 15 olduğunda :'dan önceki sayıyı çeyrek geçer.

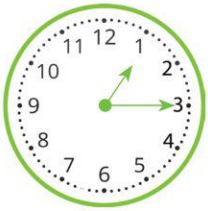

Aşağıda verilen analog saatlerin dijital görünümünü ve okunuşunu yazalım.

..... : .....

.....

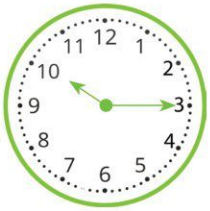

..... : .....

.....

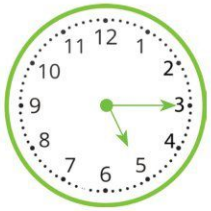

..... : .....

.....

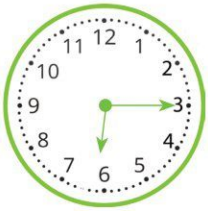

..... : .....

.....

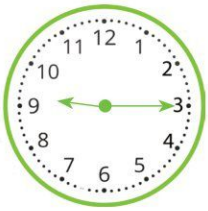

..... : .....

.....

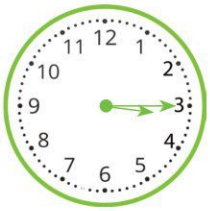

..... : .....

.....

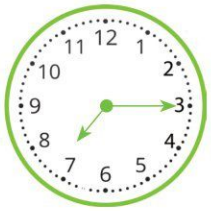

..... : .....

.....

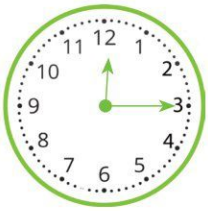

..... : .....

.....

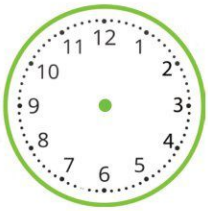

Aşağıda verilen dijital saatlerin analog görünümüne uygun akrep ve yelkovanlar çizelim.

10 : 15

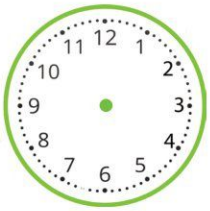

03 : 15

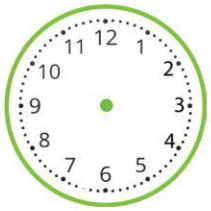

11 : 15

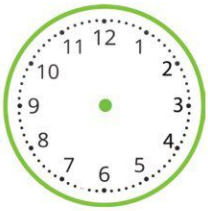

12 : 15

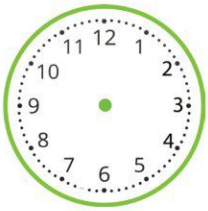

05 : 15

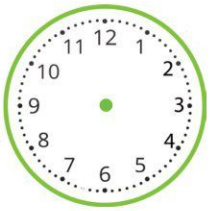

08 : 15

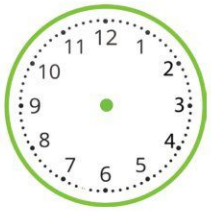

04 : 15

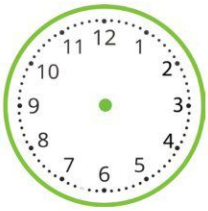

02 : 15

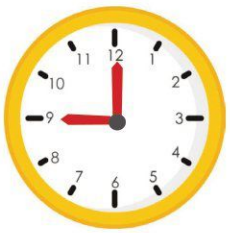

Aşağıda verilen saatlere bakarak istenen bilgileri noktalı yerlere yazalım.

30 dk önce Şimdi 30 dk önce

....

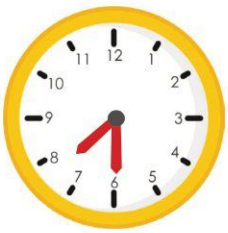

30 dk önce Şimdi 30 dk önce

....

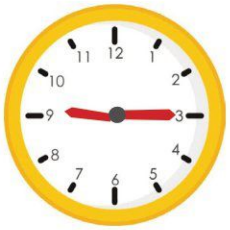

30 dk önce Şimdi 30 dk önce

....

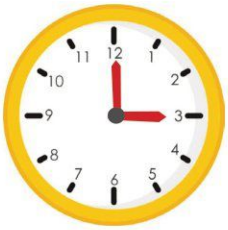

30 dk önce Şimdi 30 dk önce

....

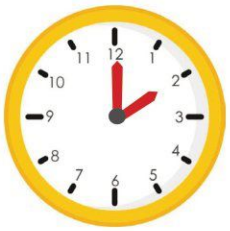

1 saat önce Şimdi 1 saat sonra

....

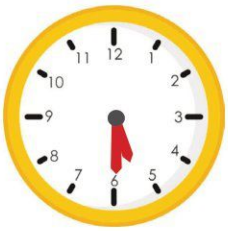

1 saat önce Şimdi 1 saat sonra

....

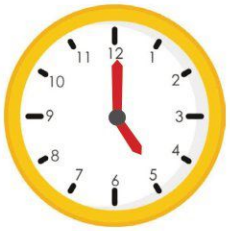

1 saat önce Şimdi 1 saat sonra

....

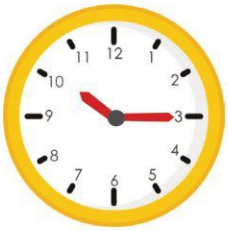

1 saat önce Şimdi 1 saat sonra

....

Aşağıda okunuşları verilen saatleri örnekteki gibi gösterelim.

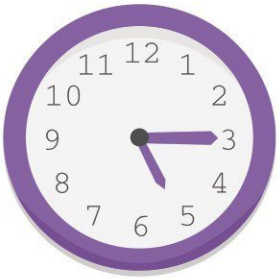

Saat 5'i çeyrek geçiyor.

05 : 15

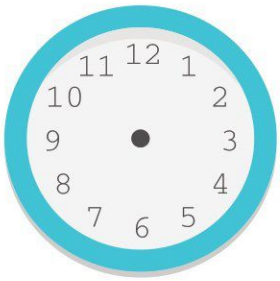

Saat 2 buçuk.

..... : .....

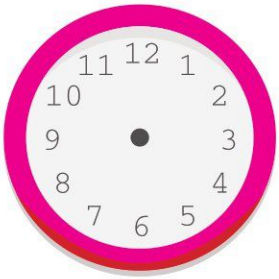

Saat 8'i çeyrek geçiyor.

..... : .....

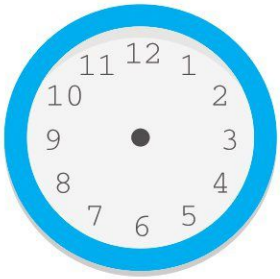

Saat 9 buçuk.

..... : .....

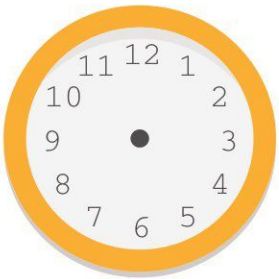

Saat 7 buçuk.

..... : .....

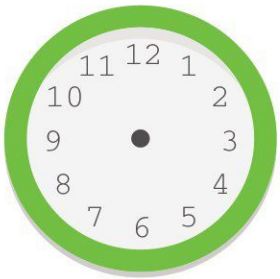

Saat 11'i çeyrek geçiyor.

..... : .....

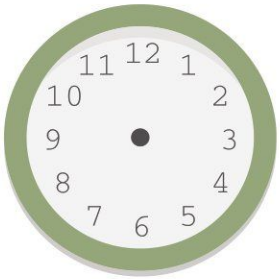

Saat 4'ü çeyrek geçiyor.

..... : .....

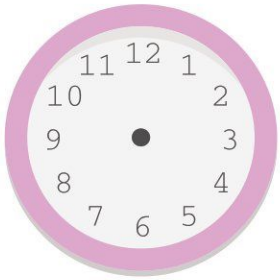

Saat 3 buçuk.

..... : .....

Aşağıda okunuşları verilen saatleri analog saat üzerinde gösterelim.

Saat onu çeyrek geçiyor.

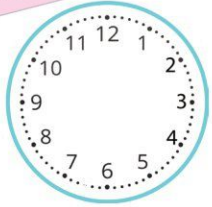

Saat iki buçuk

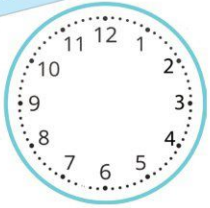

Saat yediyi çeyrek geçiyor.

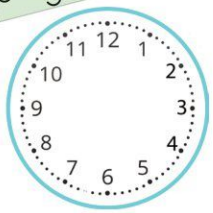

Saat altı.

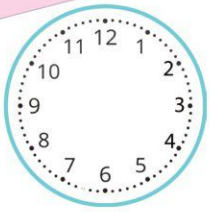

Saat dokuz buçuk.

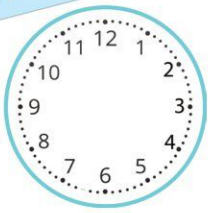

Saat altıyı çeyrek geçiyor.

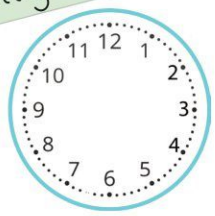

Aşağıda verilen saatlerin okunuşlarını yazalım.

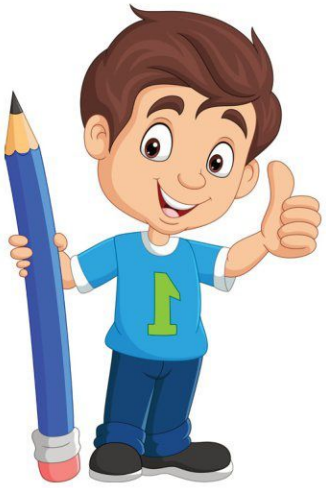

.....

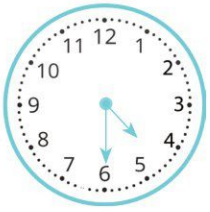

.....

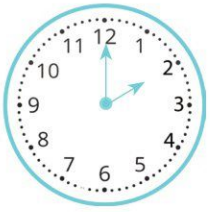

.....

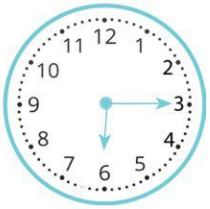

.....

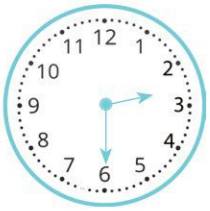

Görsellerdeki çocukların aktivitelerinin saat kaçta biteceğini dijital saat üzerine yazalım.

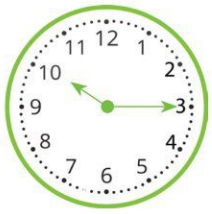

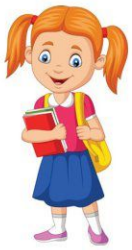

Okul servisim yarım saat sonra gelecek.

..... : .....

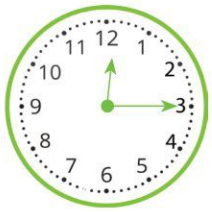

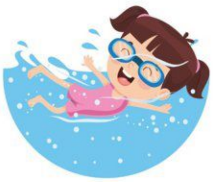

15 dakika sonra yüzeceğim.

..... : .....

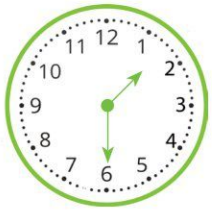

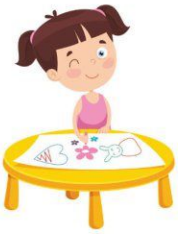

1 buçuk saat önce resim yaptım.

..... : .....

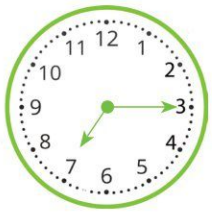

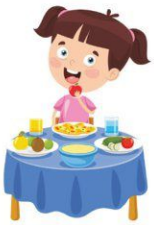

Yarım saat önce kahvaltı yaptım.

..... : .....

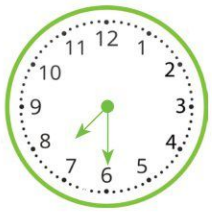

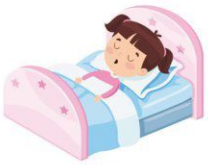

2 saat sonra uyuyacağım.

..... : .....

Bunları Bilelim

Analog Saat

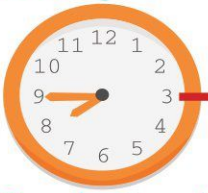

Saat 7 buçuktan 15 dakika sonra akrep 8'e yakın, yelkovan 9'un tam üzerinde olur.

Dijital Saat

07 : 45

Zamanı 7.45 şeklinde yazarız. Saat "8'e çeyrek var" şeklinde okuruz.

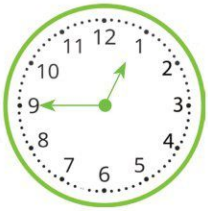

Aşağıda verilen analog saatlerin dijital görünümünü ve okunuşunu yazalım.

.....:.....

.....

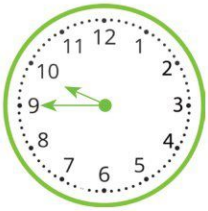

.....:.....

.....

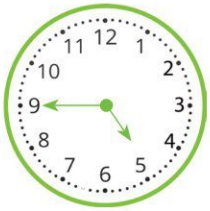

.....:.....

.....

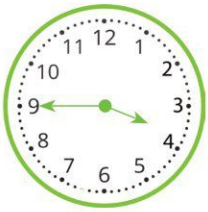

.....:.....

.....

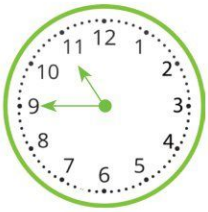

.....:.....

.....

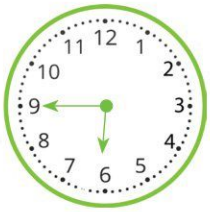

.....:.....

.....

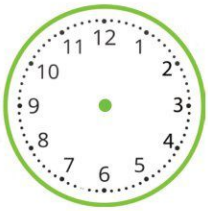

Aşağıda verilen dijital saatlerin analog görünümüne uygun akrep ve yelkovanlar çizelim.

10 : 45

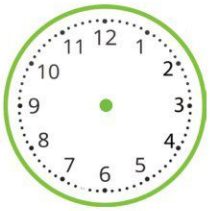

03 : 45

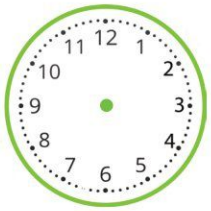

11 : 45

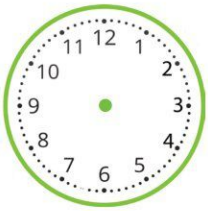

12 : 45

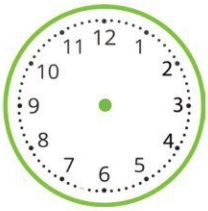

05 : 45

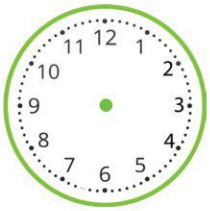

08 : 45

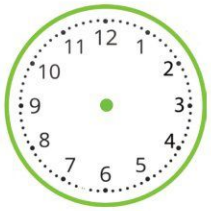

04 : 45

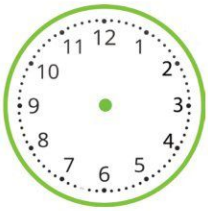

02 : 45

1.

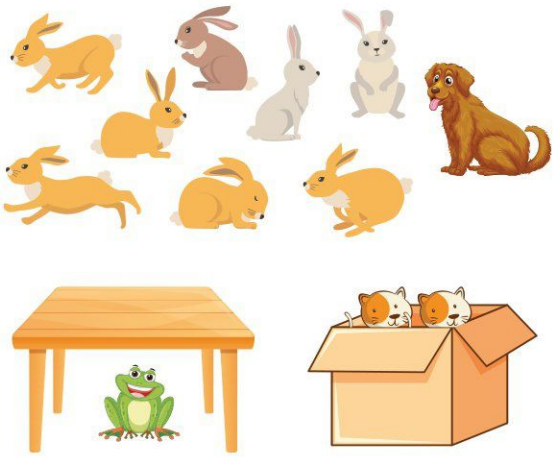

Answer the questions.

Where are a cats? .....

What colour is the dog? .....

How many rabbits are there? .....

Where is the frog? .....

2.

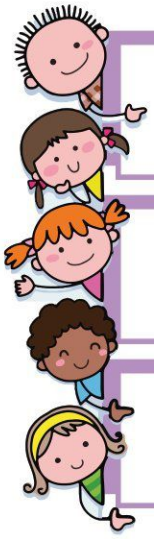

Write the sentence.

The / white / on / desk / the / cat / is

.....

Pink / in / aquarium / the / the / fish / is

.....

Green / the / frog / in / my bag / is

.....

3.

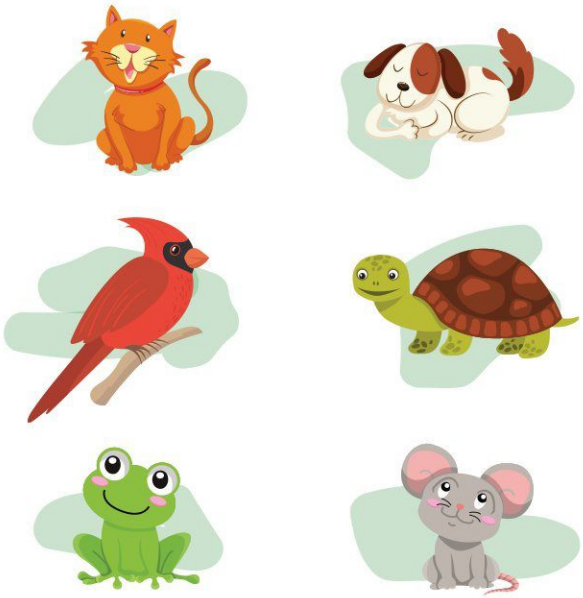

Find and write.

tca	→	.....
odg	→	.....
grof	→	.....
trteul	→	.....
brdi	→	.....

1.

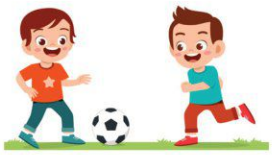

Yukarıdaki görseli ifade eden cümle hangisidir?

A. Ali ve Mert futbol oynuyor.

B. Ali ve Mert voleybol oynuyor.

C. Ali ve Mert basketbol oynuyor.

2. Aşağıdaki eşleştirmelerin hangisi diğerlerinden farklıdır?

A. amaç - gaye

B. üzüntü - keder

C. soru - cevap

3. "Uzak" sözcüğünün zıt anlamlısı hangi cümlede kullanılmıştır?

A. Alilere yemeğe gideceğiz.

B. Mahallemiz oldukça büyük.

C. Market, bize oldukça yakın.

4. Bugün pikniğe gittik

Yukarıdaki cümlede eylem olan sözcük hangisidir?

A. Bugün

B. gittik

C. pikniğe

5. Aşağıdaki cümlelerin hangisinde varlığın özelliğini belirten sözcük yoktur?

A. Annem ütü yapıyor.

B. Şişman çocuk koşamıyor.

C. Kardeşim siyah saçlıdır.

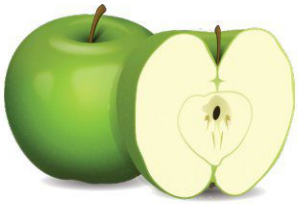

6. Hangisi görseldeki varlığın özelliğini belirten bir sözcük olamaz?

A. Ekşi

B. Yeşil

C. Eski

1. İbrahim saat dokuzda kitap okumaya başladı. Kitabı kırk beş dakika okudu.

İbrahim kitap okumayı saat kaçta bitirmiştir?

A. 10:45

B. 10:00

C. 09:45

2.

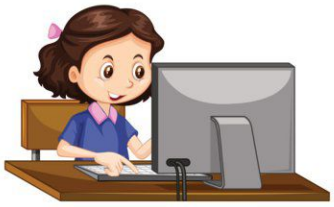

İrem, bir buçuk saat bilgisayar başında vakit geçirdi. Saat 15:00 olunca bilgisayarın başından kalktı.

İrem bilgisayar başına saat kaçta geçmiştir?

A. 14:30 B. 13:30 C. 16:30

3.

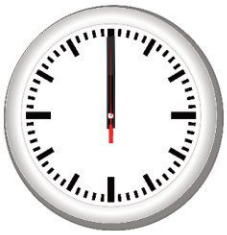

Yandaki saat kaçı göstermektedir?

A. Saat: altı

B. Saat: on iki

C. Saat: on iki buçuk

4.

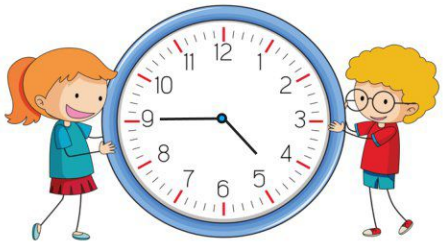

Yukarıdaki saat kaçı göstermektedir?

A. Saat: beşi çeyrek geçiyor.

B. Saat: dördü çeyrek geçiyor.

C. Saat: beşe çeyrek var.

5. Ali saat sekizde kalktı. Bir buçuk saat sonra kahvaltıya oturdu.

Ali saat kaçta kahvaltıya oturmuştur?

A. Saat dokuz buçukta

B. Saat sekizde

C. Saat on buçukta

6. Akrep beş ile altı arasında, yelkovan ise altıdadır. Buna göre saat kaçtır ?

A. 05:30

B. 05:15

C. 06:30

1. Aşağıdakilerden hangisi Ulusal Egemenlik ve Çocuk Bayramı ile ilgili bir görseldir?

A. 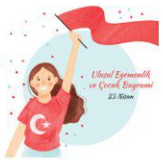

B. 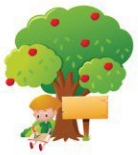

C. 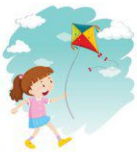

2. Aşağıdaki tarihlerin hangisinde milli bayram kutlaması yapılmaz?

A. 18 Aralık

B. 29 Ekim

C. 23 Nisan

3. Bayramlarda aşağıdakilerden hangisinin olması hiç doğru değildir?

A. Birlik

B. Küslük

C. Yardımlaşma

4. Aşağıdaki bayramlardan hangisi Atatürk'ün armağanıdır?

A. 23 Nisan

B. Ramazan Bayramı

C. Kurban Bayramı

5. Hangisi 23 Nisan Ulusal Egemenlik ve Çocuk Bayram'ında yapılanlardan biri değildir?

A. Sınıfların süslenmesi

B. Büyüklerden para alınması

C. Gösteriler yapılması

6. Her yıl Cumhuriyet Bayramı hangi tarihte kutlanır?

A. 19 Mayıs

B. 23 Nisan

C. 29 Ekim